Αστέρια

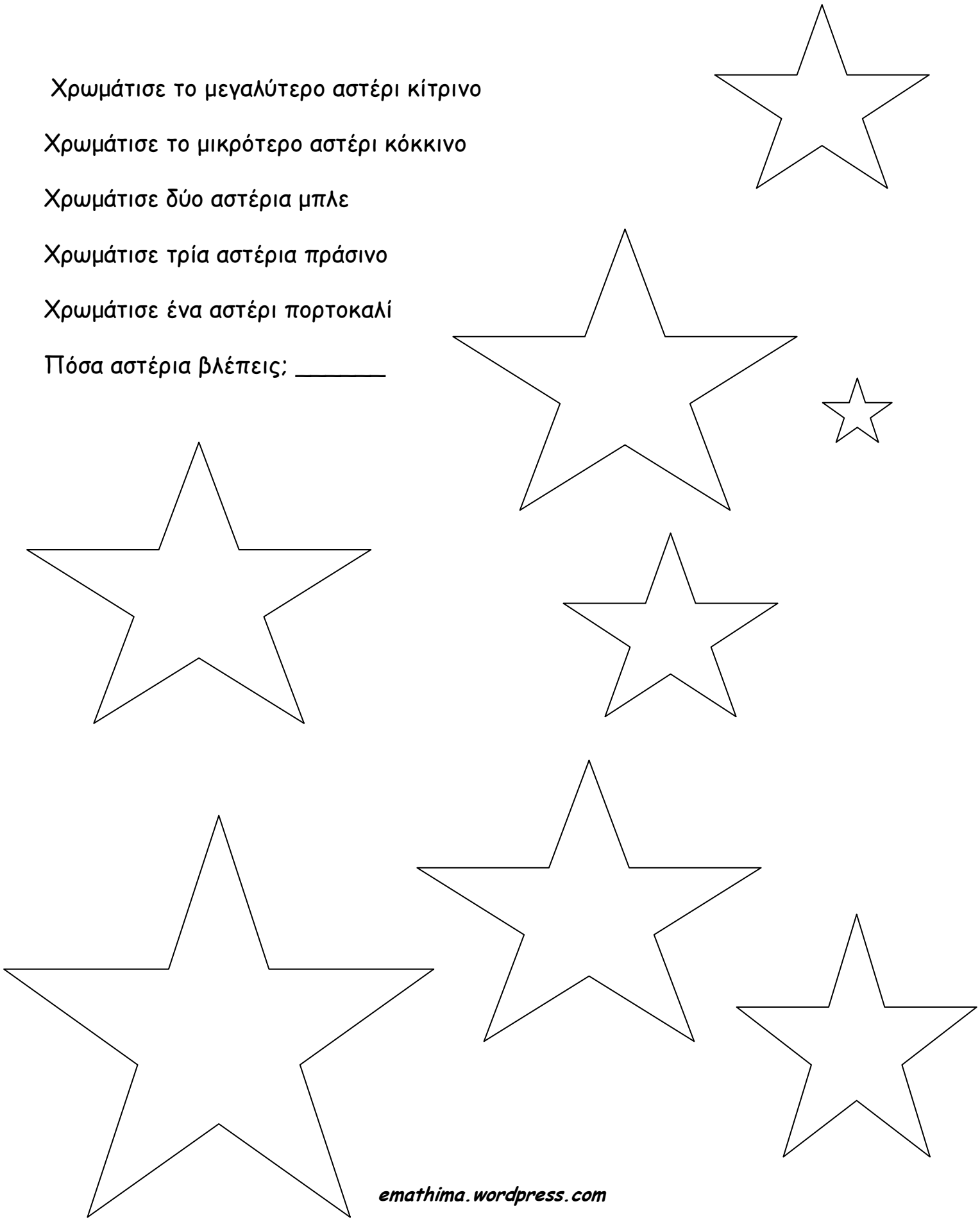

Χρωμάτισε το μεγαλύτερο αστέρι κίτρινο

Χρωμάτισε το μικρότερο αστέρι κόκκινο

Χρωμάτισε δύο αστέρια μπλε

Χρωμάτισε τρία αστέρια πράσινο

Χρωμάτισε ένα αστέρι πορτοκαλί

Πόσα αστέρια βλέπεις; _____

emathima.wordpress.com

Αντίληψη μεγέθους

Όνομα:_____

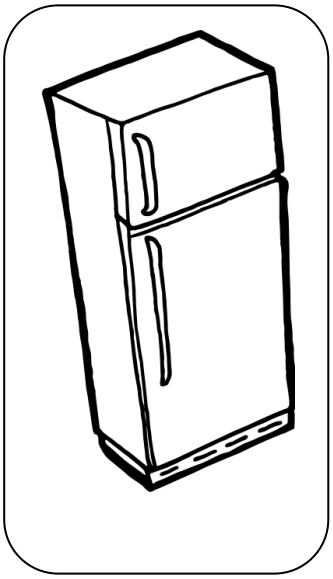

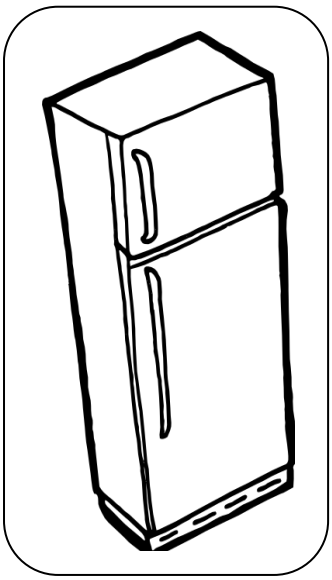

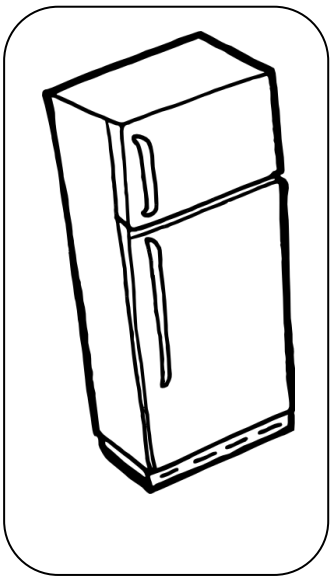

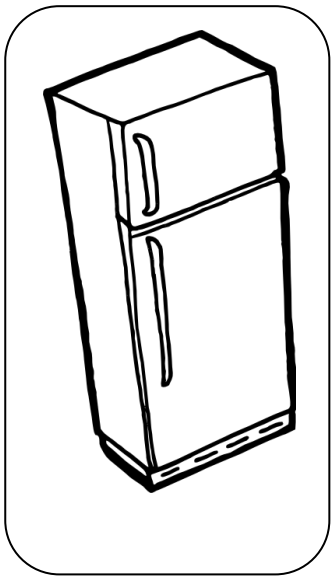

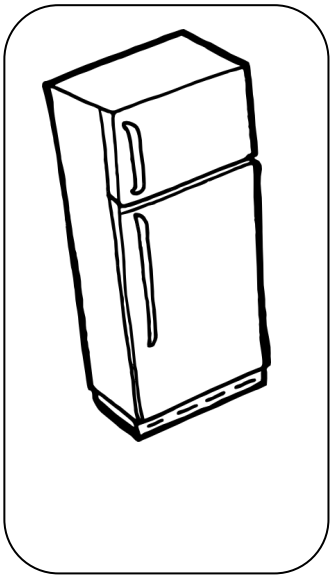

Α. Χρωμάτισε με το ίδιο χρώμα τις εικόνες που έχουν το <u>ίδιο</u> μέγεθος με την αρχική

Αντίληψη μεγέθους

Όνομα:_____

Α. Βάλε σε κύκλο τα γράμματα που έχουν το <u>ίδιο</u> μέγεθος

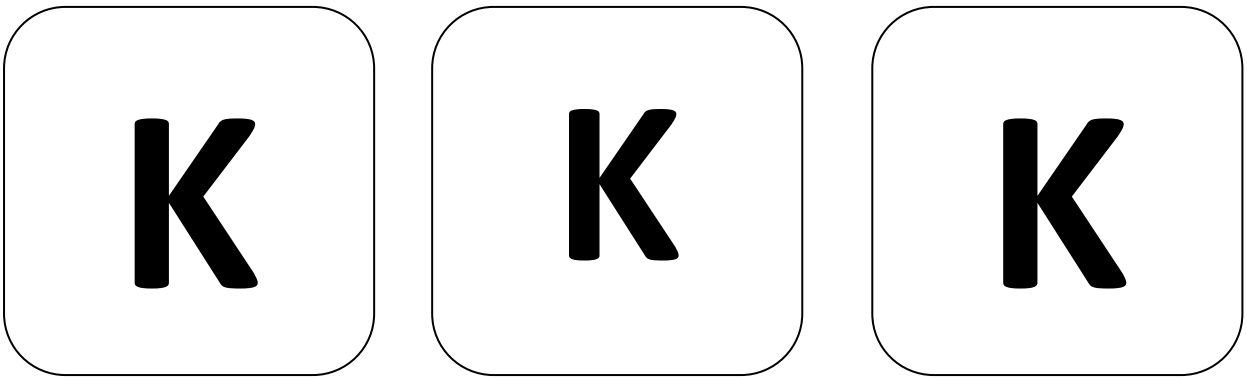

Β. Βάλε σε κύκλο τους αριθμούς με το <u>ίδιο</u> μέγεθος

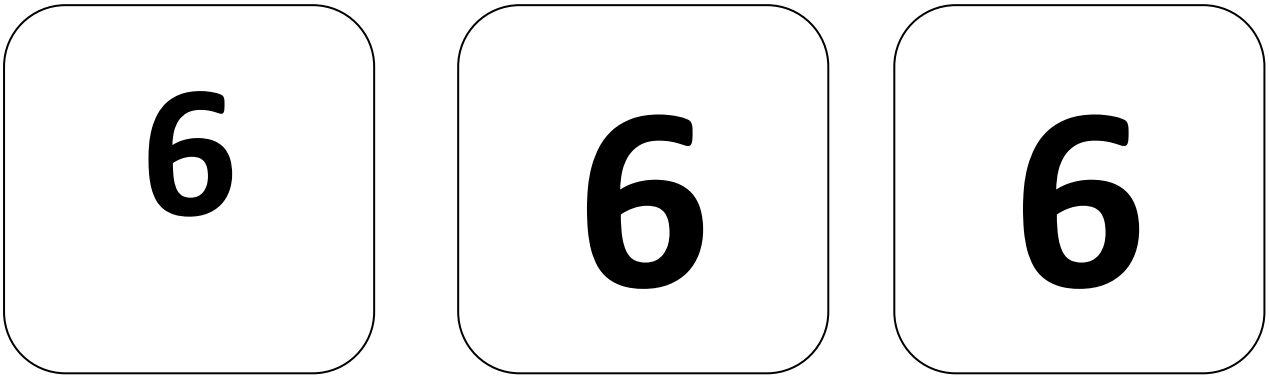

Γ. Χρωμάτισε το σχήμα που έχει <u>διαφορετικό</u> μέγεθος

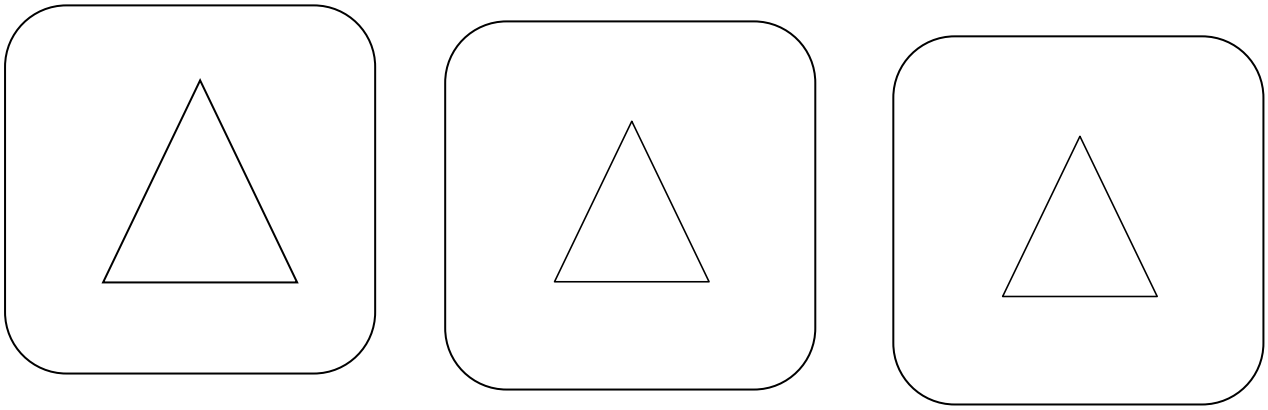

Αντίληψη μεγέθους

Όνομα:_____

Α. Χρωμάτισε με το ίδιο χρώμα τις εικόνες που έχουν το <u>ίδιο</u> μέγεθος

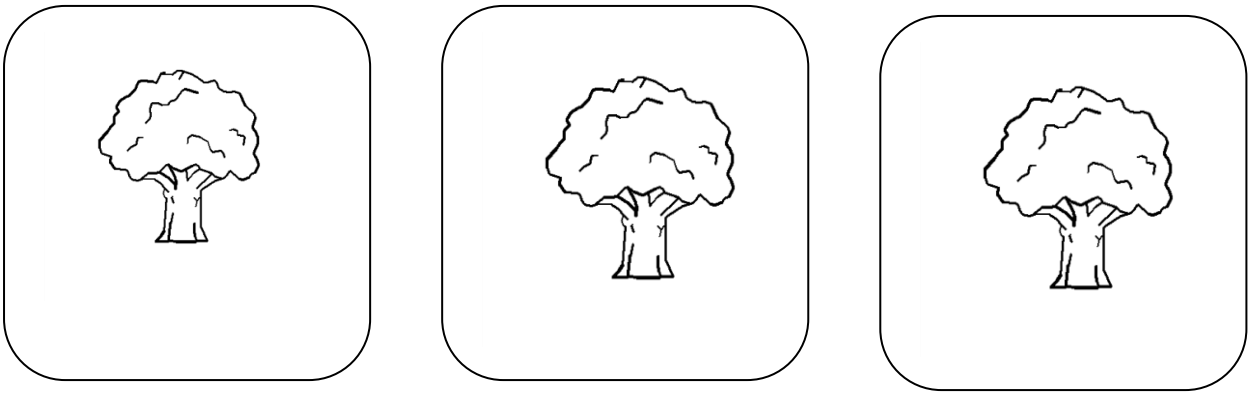

Β. Χρωμάτισε με το ίδιο χρώμα τις εικόνες που έχουν το <u>ίδιο</u> μέγεθος

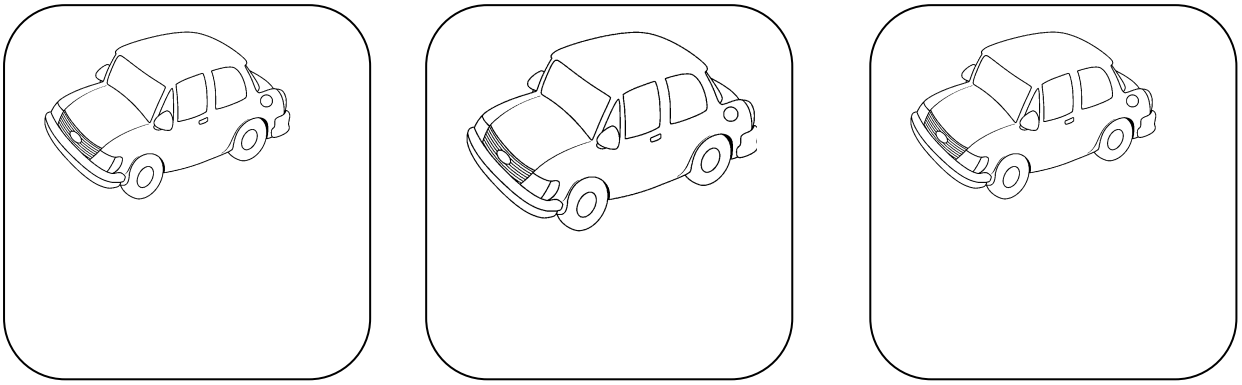

Γ. Χρωμάτισε με το ίδιο χρώμα τα σχήματα που έχουν το <u>ίδιο</u> μέγεθος

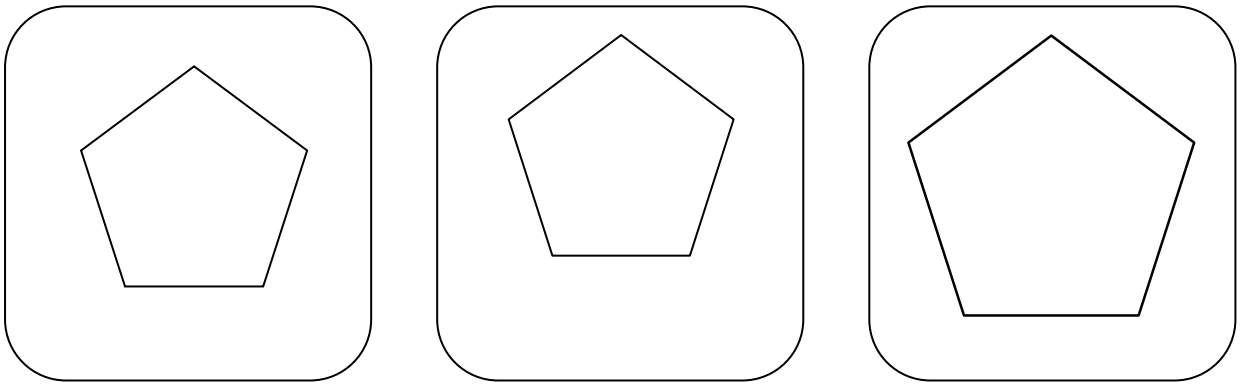

Αντίληψη μεγέθους

Όνομα:_____

Α. Χρωμάτισε με το ίδιο χρώμα τις εικόνες που έχουν το <u>ίδιο</u> μέγεθος

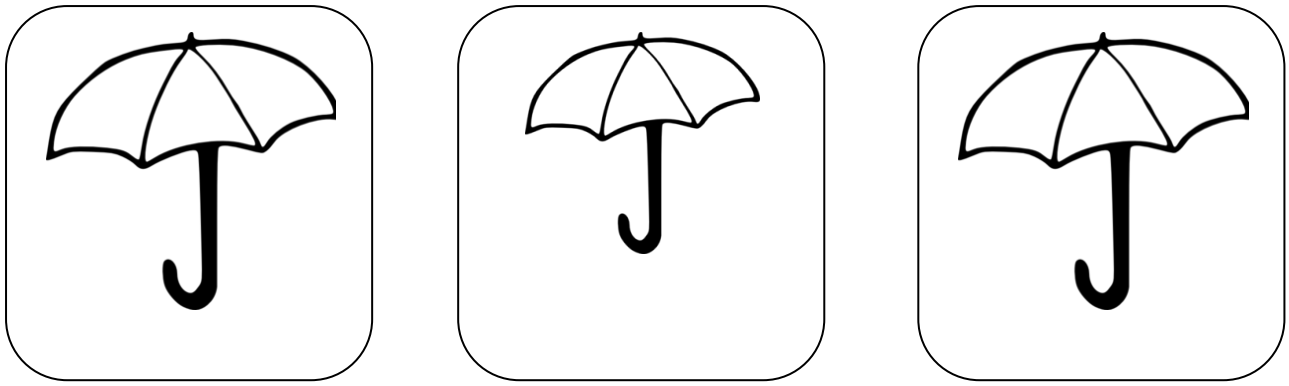

Β. Χρωμάτισε την εικόνα που έχει <u>διαφορετικό</u> μέγεθος

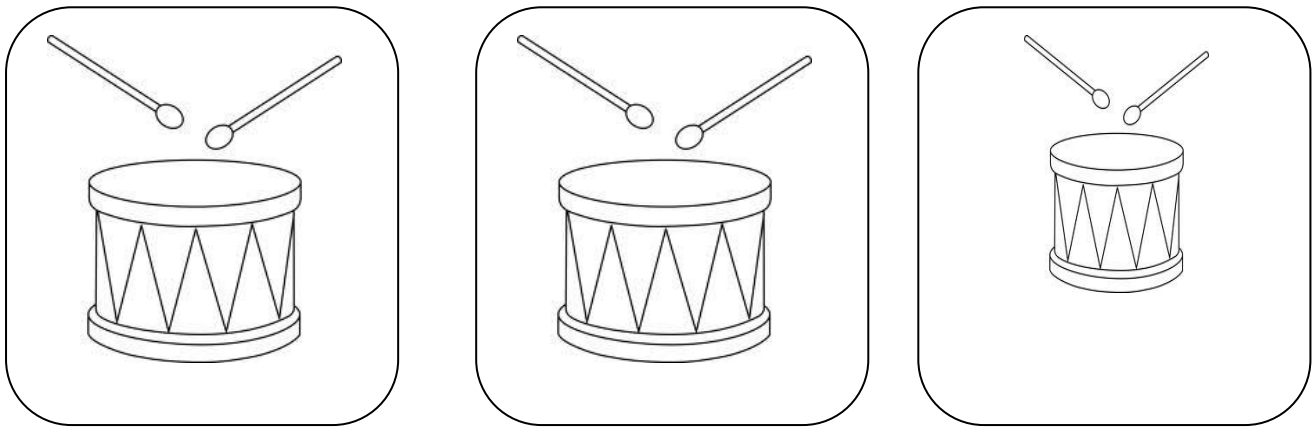

Γ. Χρωμάτισε με το ίδιο χρώμα τα σχήματα που έχουν το <u>ίδιο</u> μέγεθος

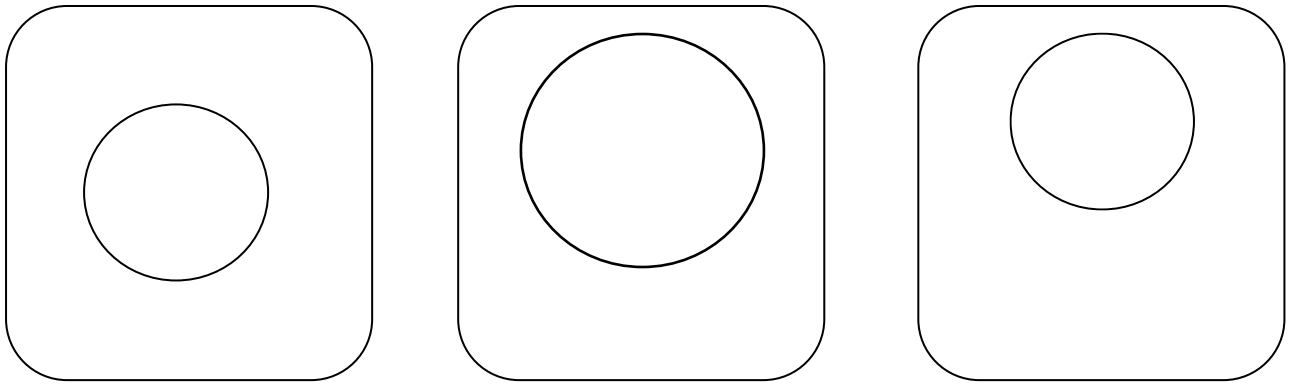

Αντίληψη μεγέθους

Όνομα:_____

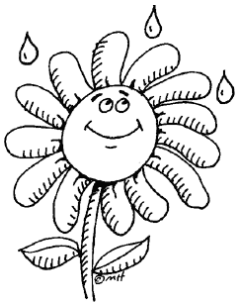

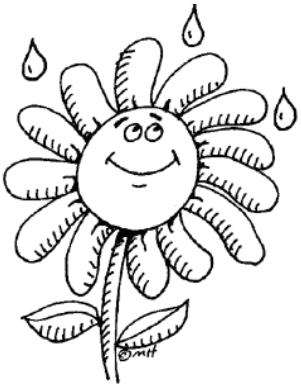

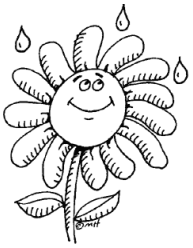

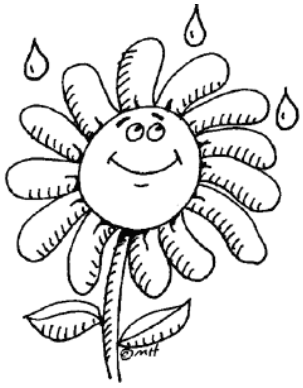

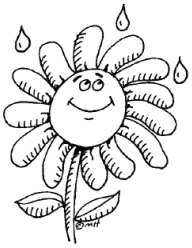

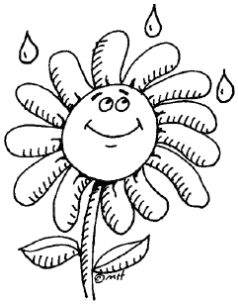

Α. Ένωσε τις εικόνες που έχουν το ίδιο μέγεθος

Αντίληψη μεγέθους

Όνομα:_____

Α. Βάλε σε κύκλο τους αριθμούς που έχουν το <u>ίδιο</u> μέγεθος

3	3	3	3

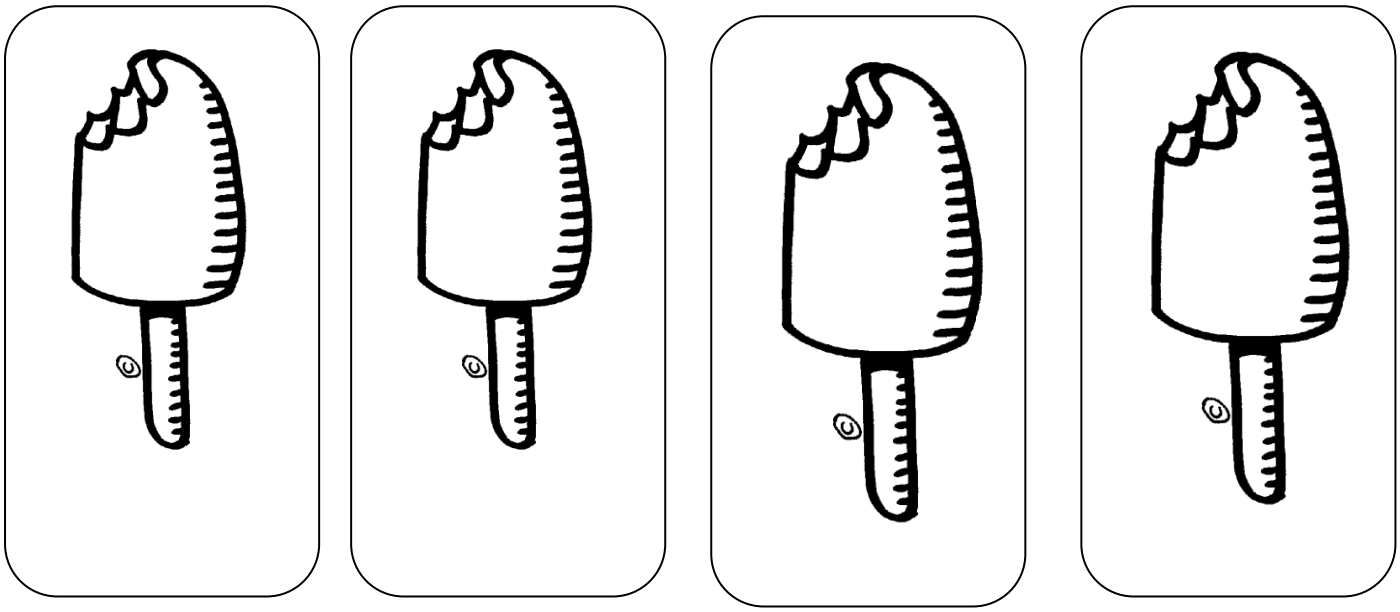

Β. Χρωμάτισε με το ίδιο χρώμα τις εικόνες που έχουν το <u>ίδιο</u> μέγεθος

Αντίληψη μεγέθους

Όνομα:_____

Α. Χρωμάτισε με το ίδιο χρώμα τις εικόνες που έχουν το <u>ίδιο</u> μέγεθος

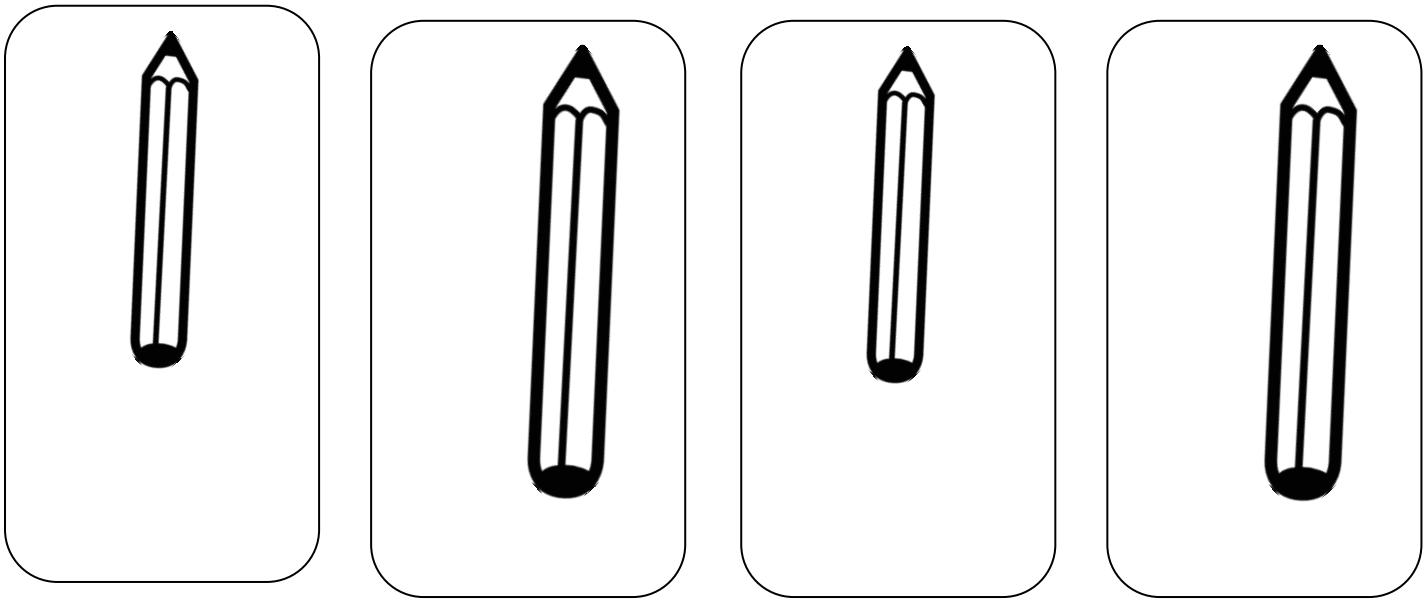

Β. Βάλε σε κύκλο τα γράμματα που έχουν το <u>ίδιο</u> μέγεθος

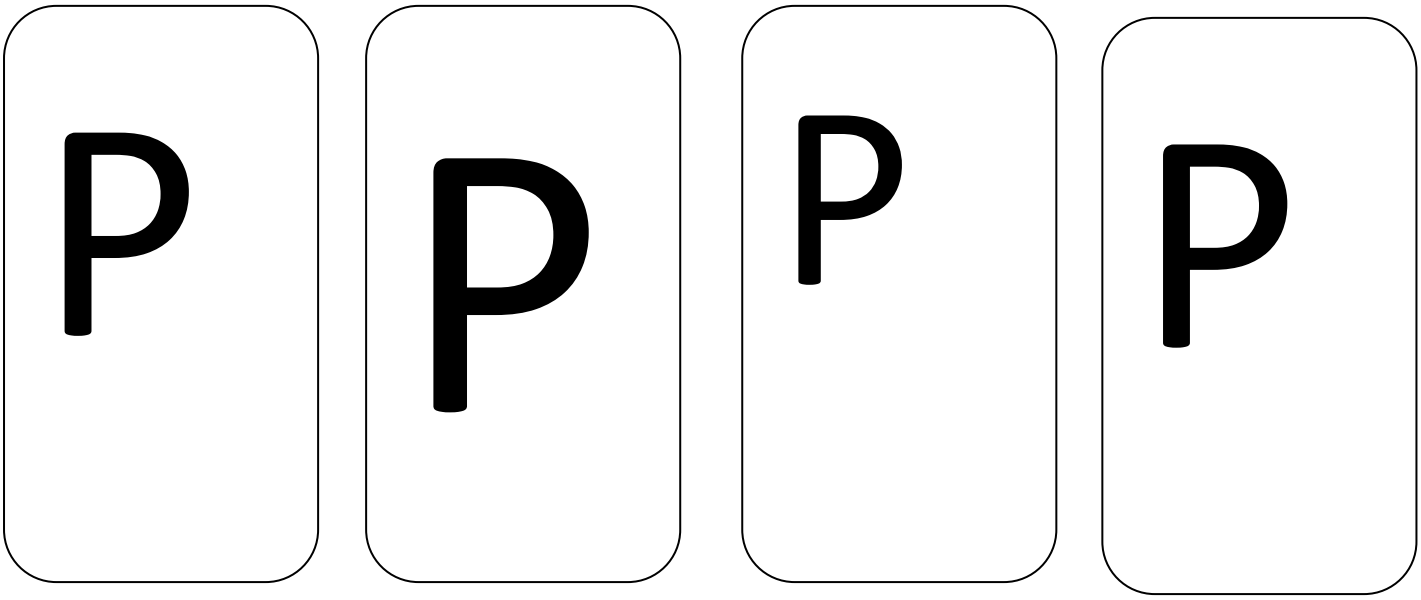

Αντίληψη μεγέθους

Όνομα:_____

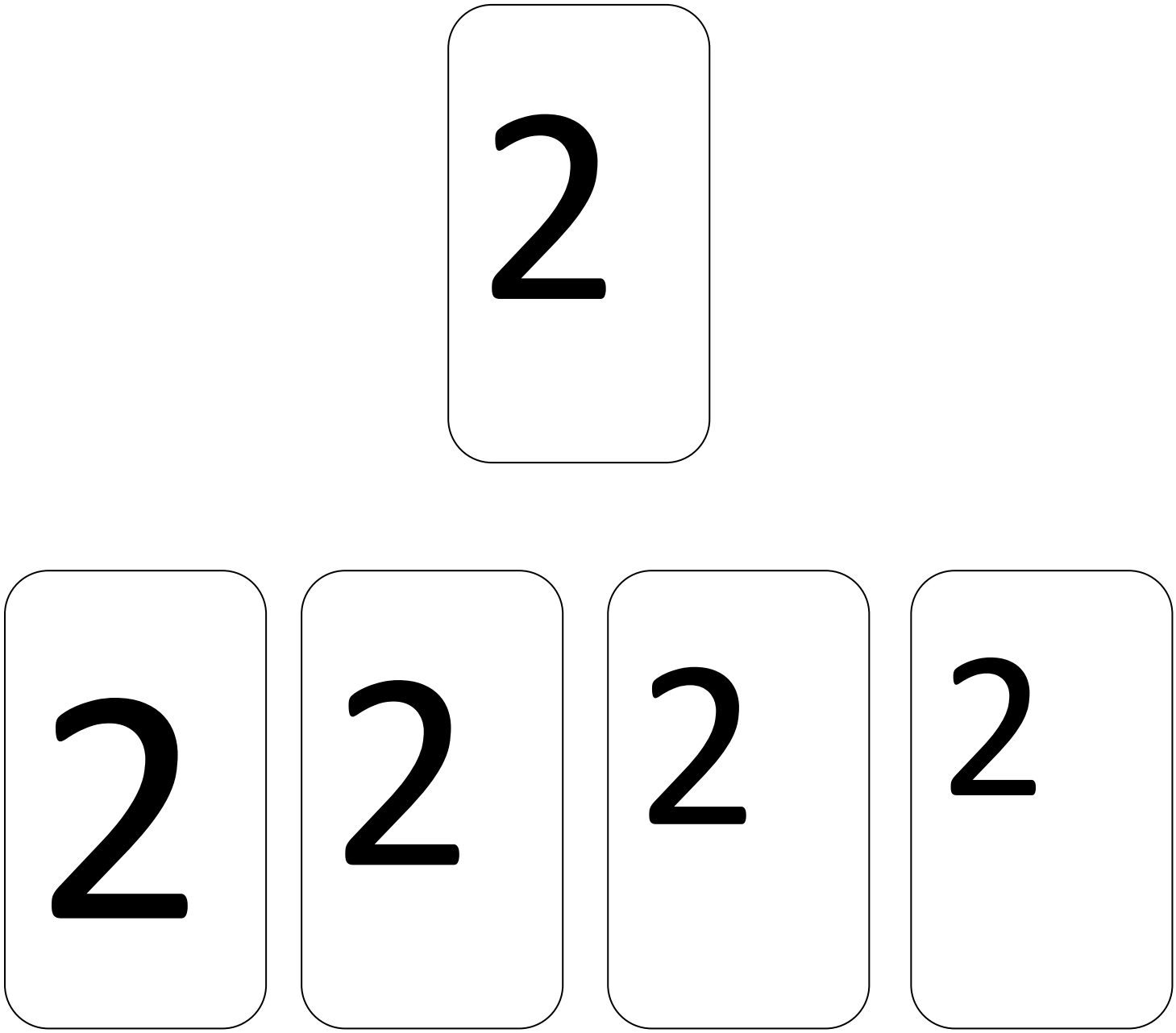

Α. Βάλε Χ στις εικόνες που έχουν το <u>ίδιο</u> μέγεθος με την αρχική

Αντίληψη μεγέθους

Όνομα:_____

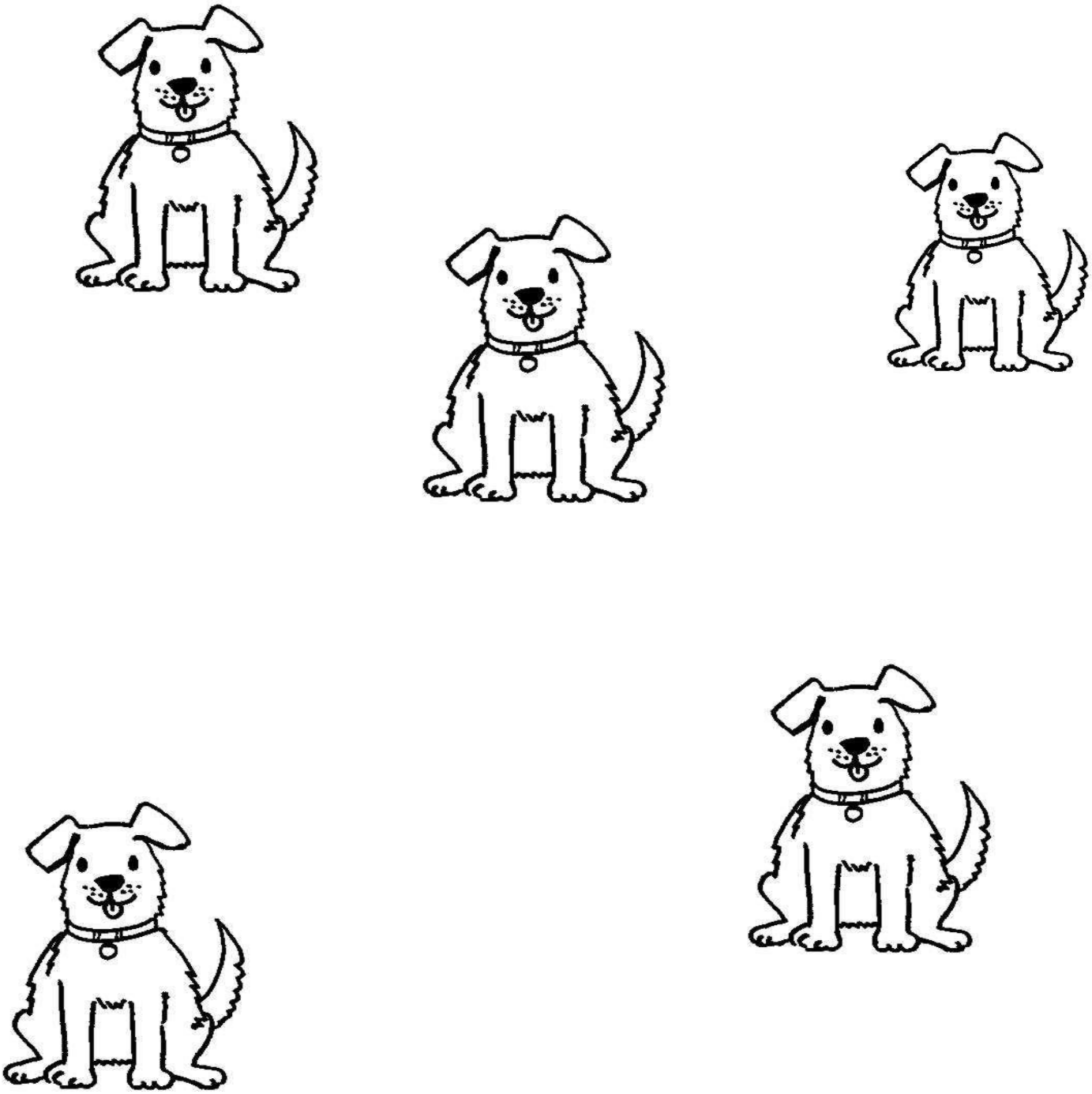

Α. Χρωμάτισε την εικόνα που έχει <u>διαφορετικό</u> μέγεθος